Liceul Tehnologic „Decebal” Drobeta Tr. Severin Numele elevului.....
M II-Reprezentarea în desen a produselor simple din lemn Clasa a IX-a
Prof. Mitucă Paul

Fişă de lucru 3

Recunoaşterea încheieturilor de colţ la 90° .

Acest exerciţiu vă va ajuta să recunoaşteţi diferite tipuri de încheieturi folosite la asamblarea panourilor din lemn masiv .

Completaţi tabelul de mai jos, înscriind denumirea încheieturilor.

Nr. Crt.	Schiţa încheieturii	Denumirea încheieturii	Evaluator
1.	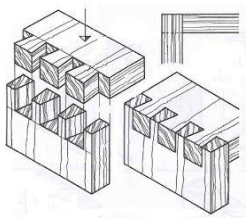		
2.	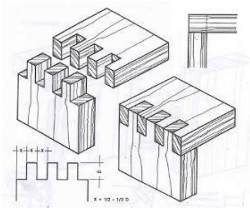		
3.	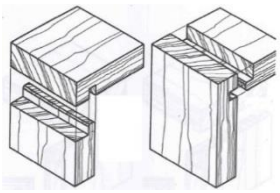		
4.	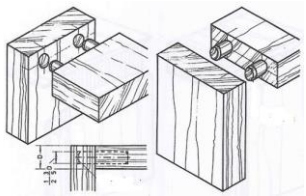		
5.	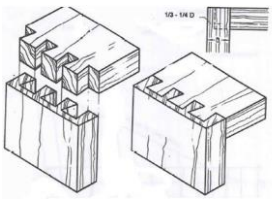		

Bibliografie: ro.pinterest.com